Юный эрудит
Задача 6. Такие многогранные кластеры

Сопоставьте форму частиц на представленных ниже микрофотографиях с многогранниками, перечисленными в таблице.

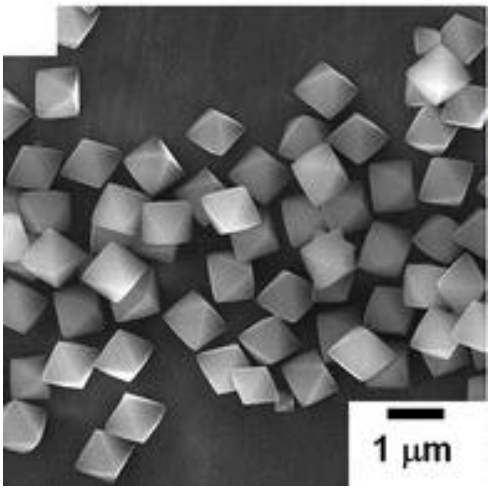

А

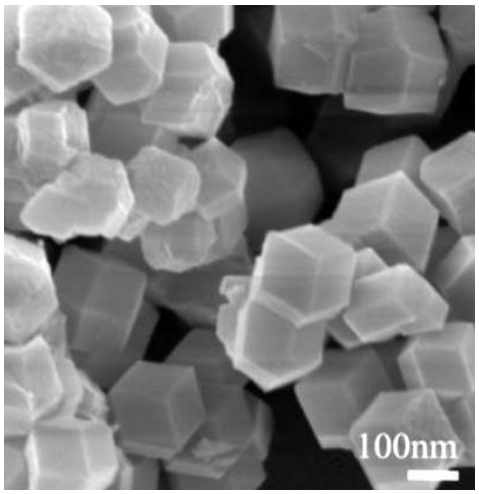

Б

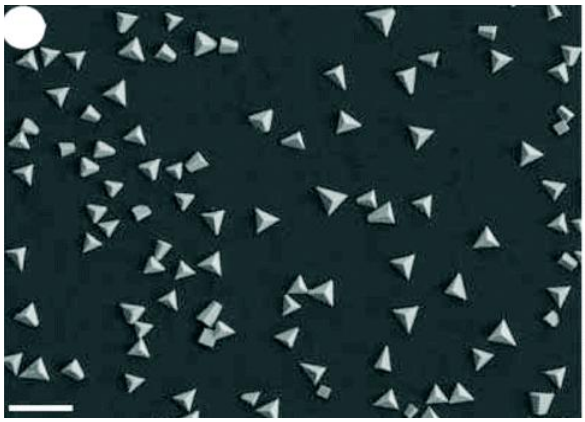

В

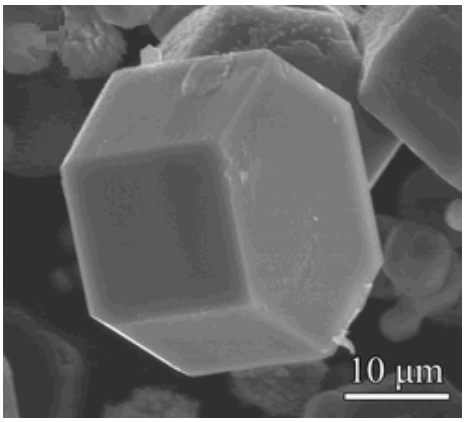

Г

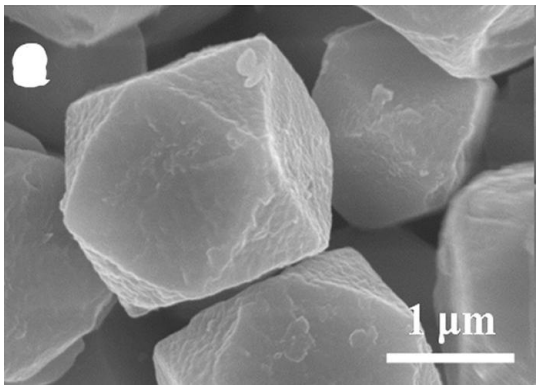

Д

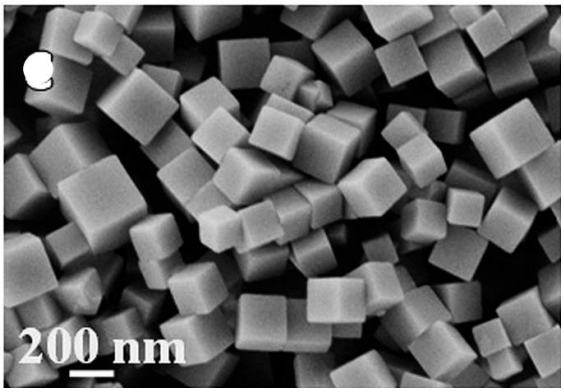

Е

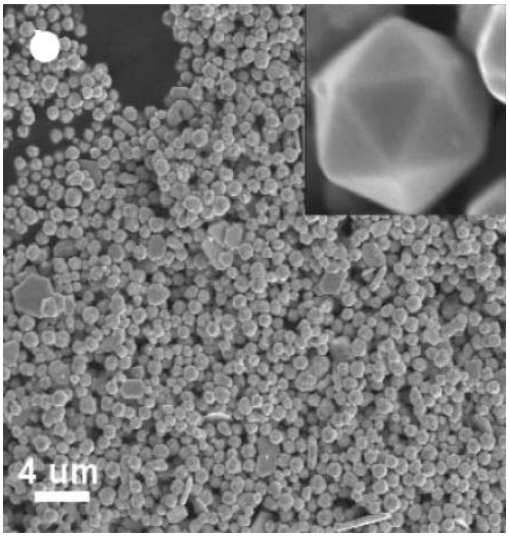

Ж

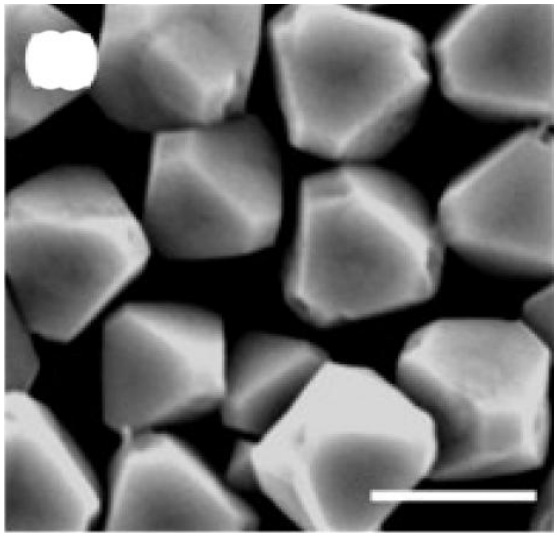

З

Многогранники

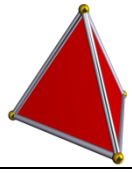	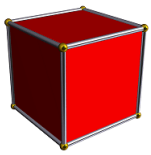	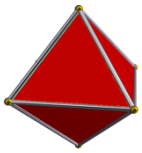	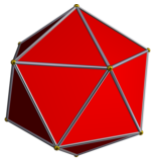	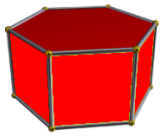
тетраэдр	куб	октаэдр	икосаэдр	шестиугольная призма
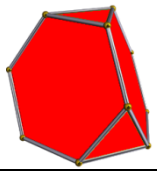	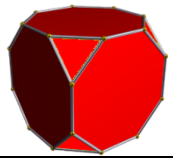	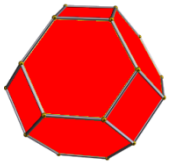	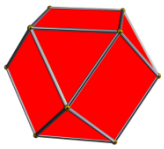	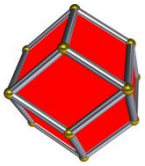
усеченный тетраэдр	усеченный куб	усеченный октаэдр	кубооктаэдр	ромбододекаэдр

Всего – 4 балла